Koncentracja
– punkty na układzie współrzędnych

eduterapeutica
EI SYSTEM

■ Zaznacz punkty i połacz je ze sobą zachowując kolejność.

punkty: b5, d8, d7, h7, h6, f6, f4, h4, h3, d3, d2, b5

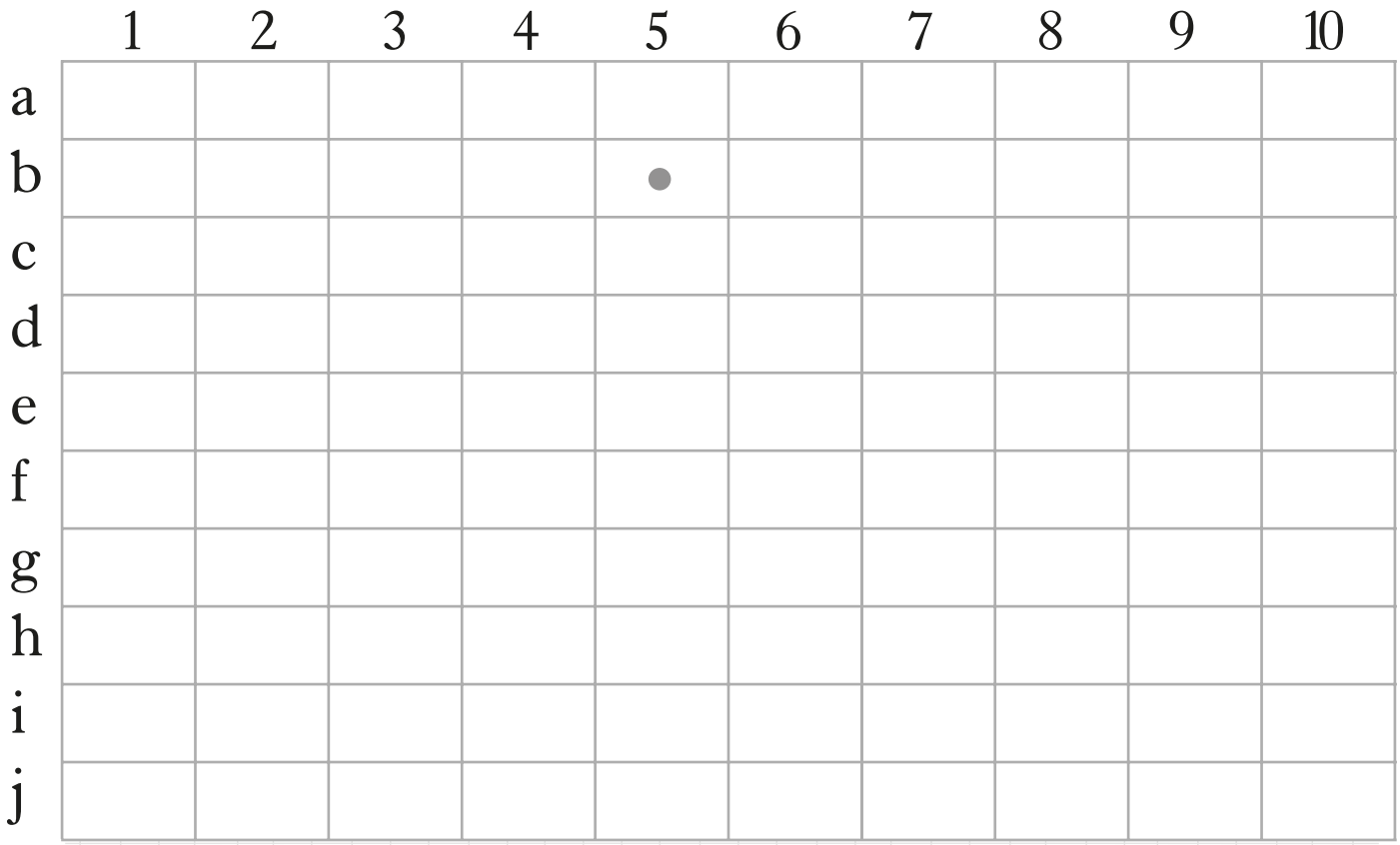

punkty: h3, b2, c3, b4, c5, b6, c7, b8, h7, h3

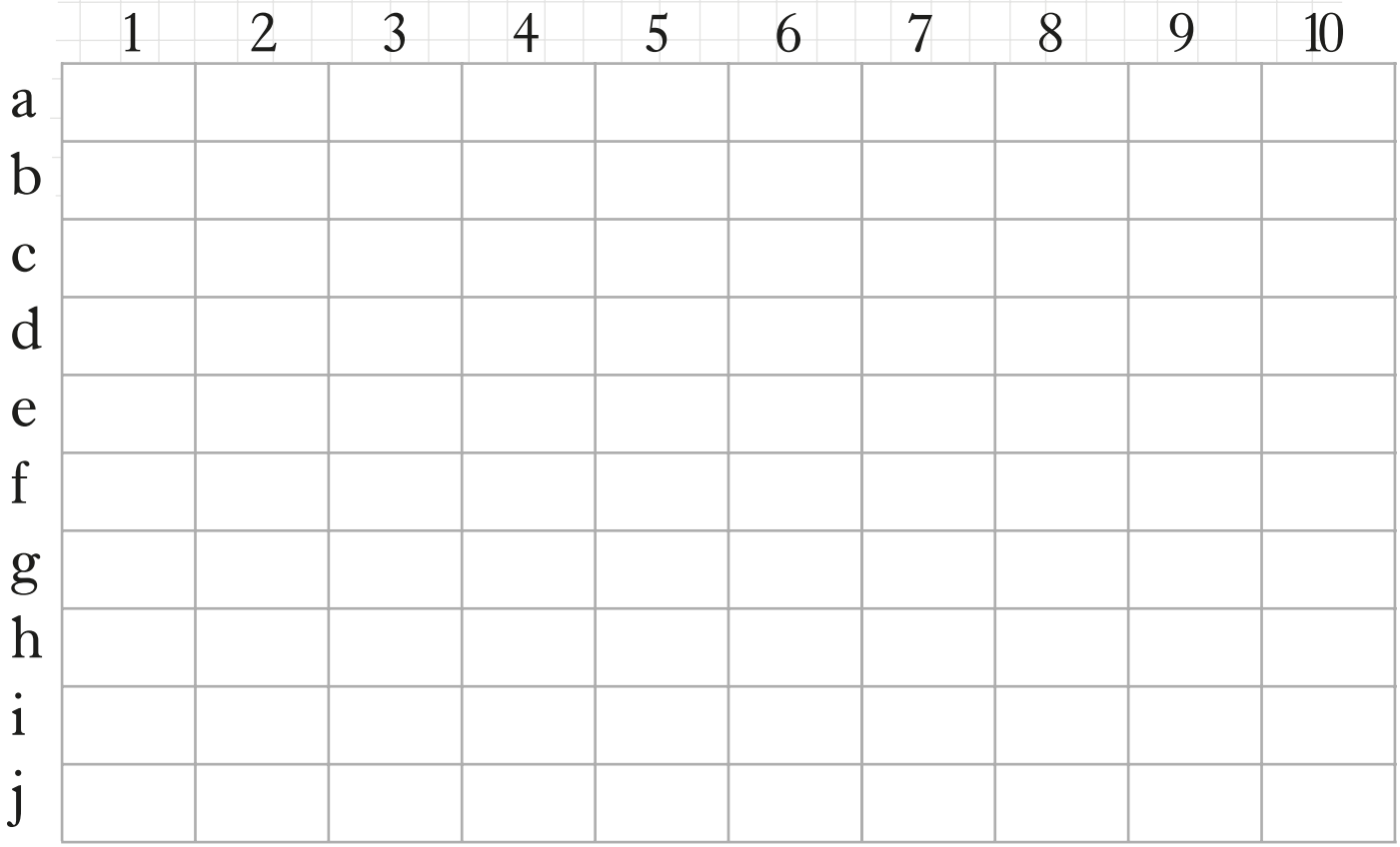

Copyright by Ei System sp. z o.o. 2019

Materiały są chronione prawem autorskim – możesz z nich korzystać wyłącznie w celach osobistych (lub przekazać swojej rodzinie lub bliskim znajomym). Publikowanie ich w internecie jest niedozwolone.

Koncentracja
– punkty na układzie współrzędnych

eduterapeutica
EI SYSTEM

Zaznacz punkty i połacz je ze sobą zachowując kolejność.

punkty: b5, d6, d8, f6, i7, h5, i3, f4, d2, d4, b5

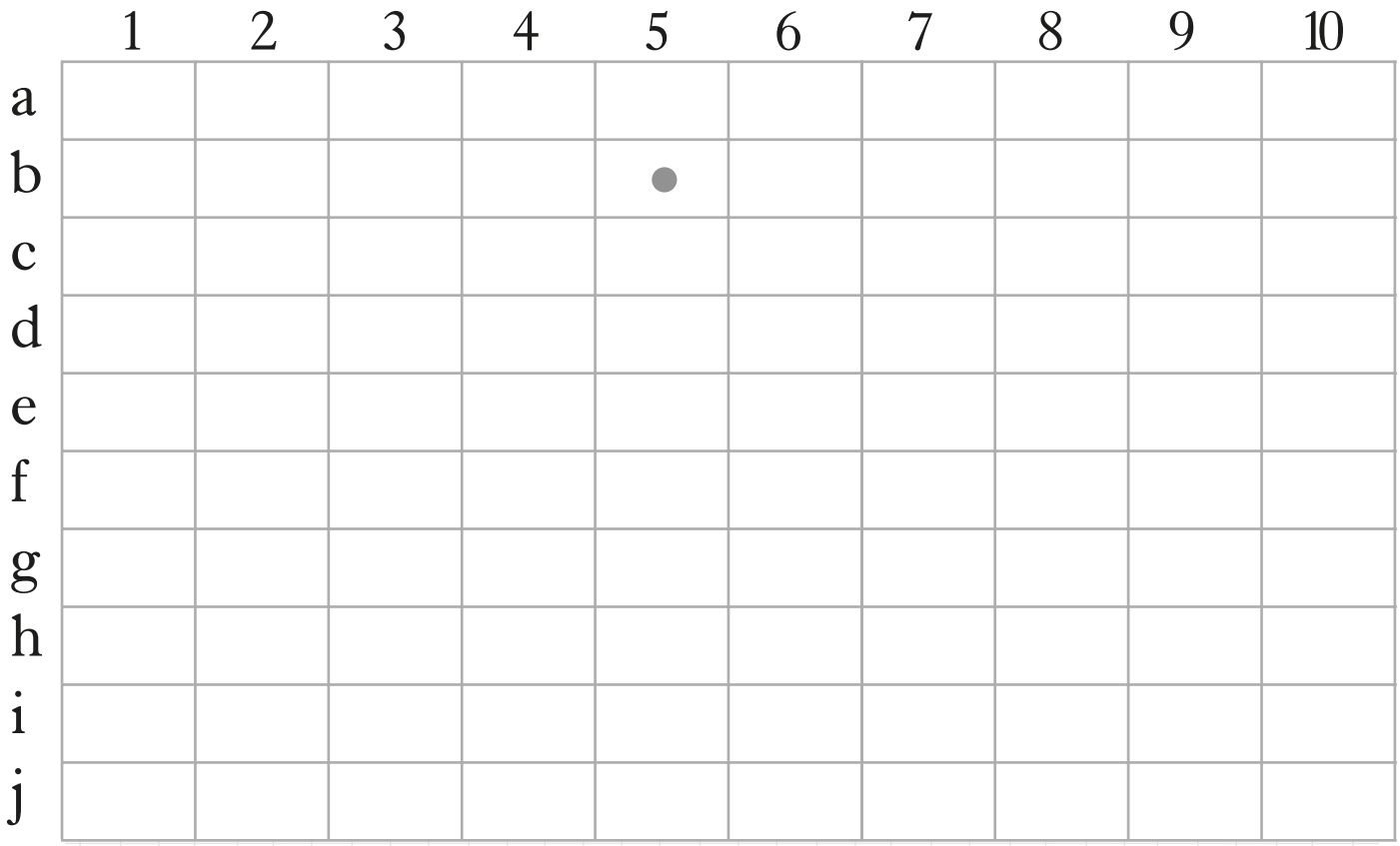

punkty: c5, e5, e7, c9, i7, i4, h3, e3, d1, c3, b4, c5

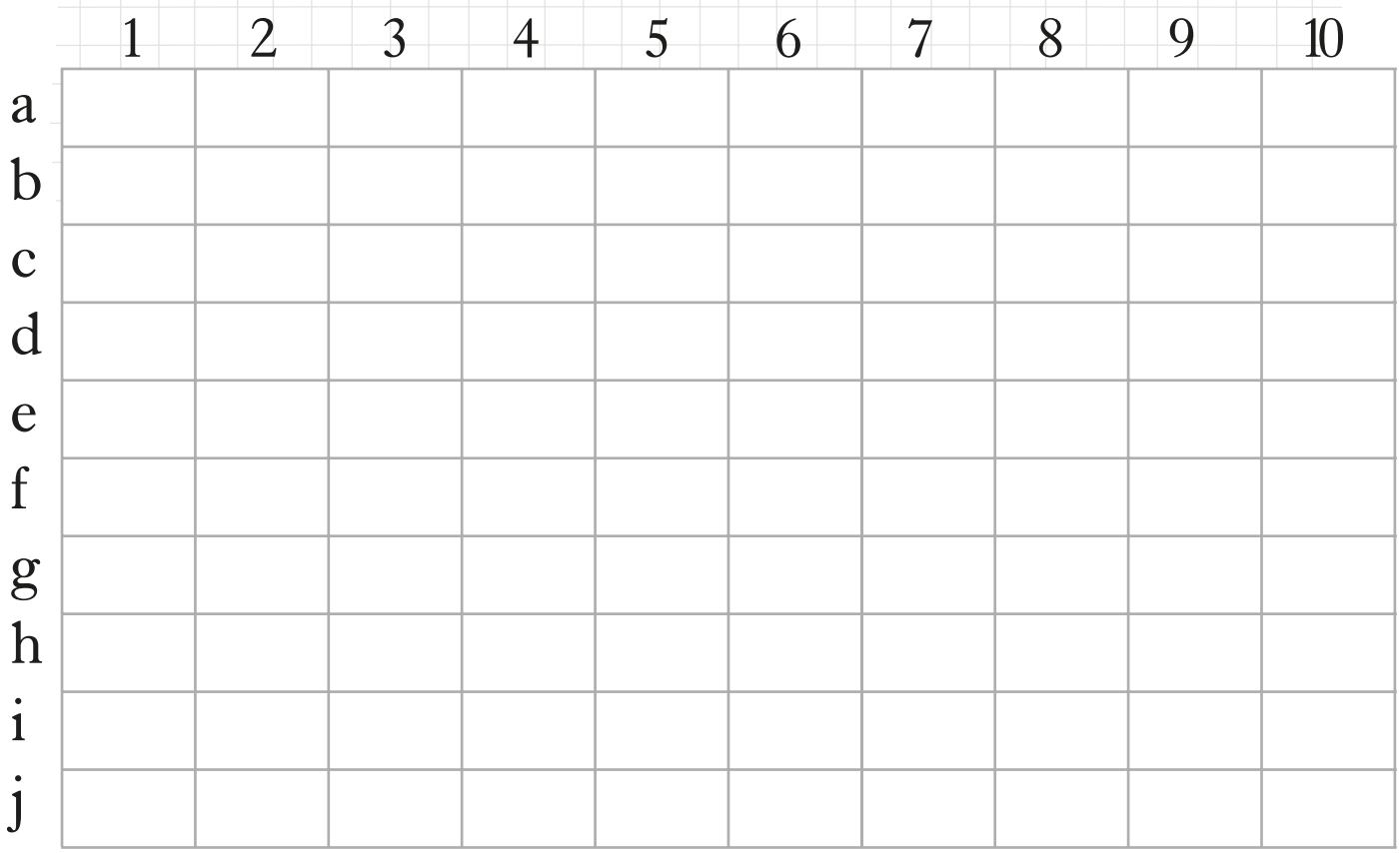

Copyright by Ei System sp. z o.o. 2019

Koncentracja
– punkty na układzie współrzędnych

eduterapeutica
EI SYSTEM

Zaznacz punkty i połacz je ze sobą zachowując kolejność.

punkty: c2, b3, b4, c5, b6, b7, c8, d8, j5, d2, c2

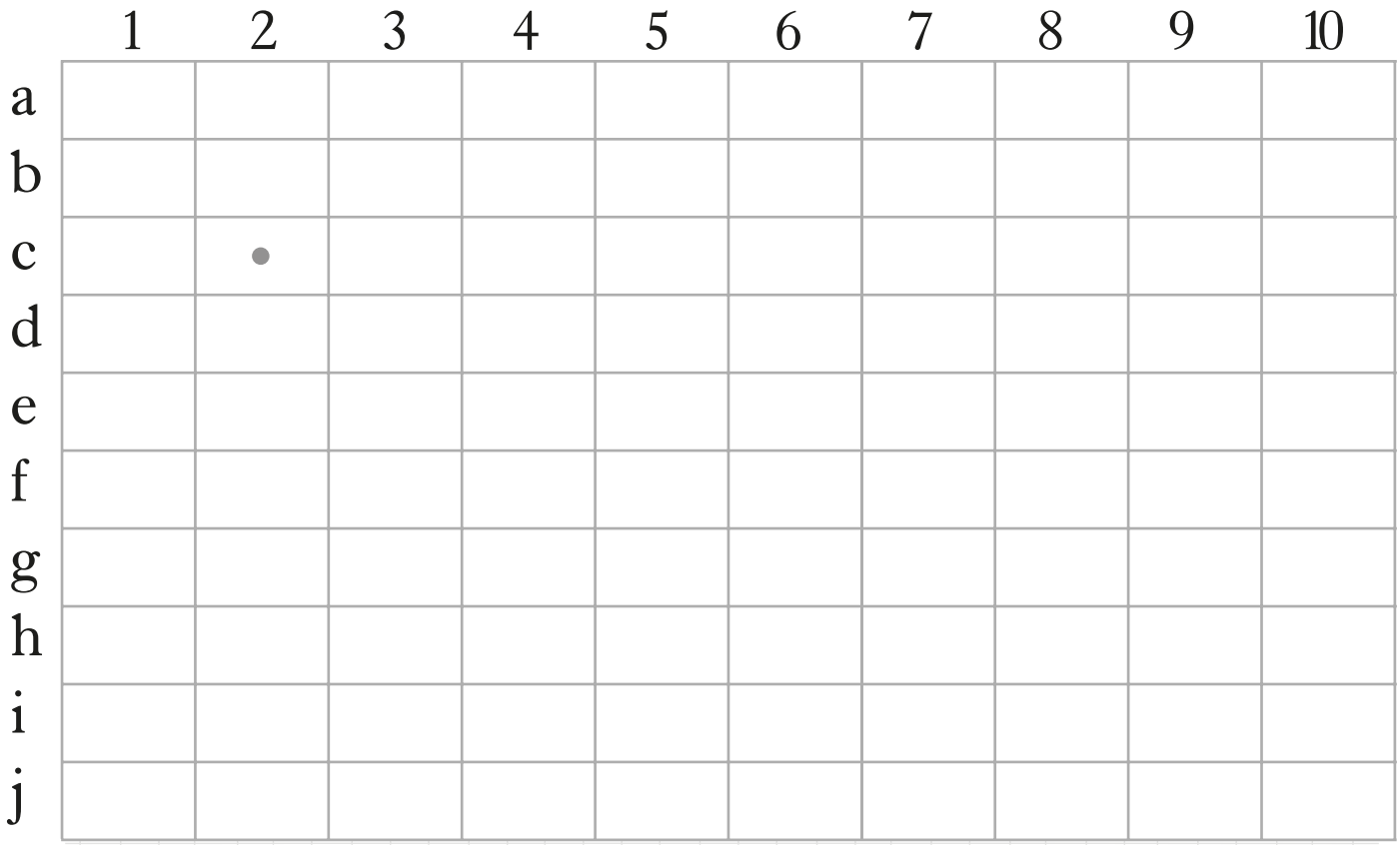

punkty: h3, c3, b6, c6, c8, h8, j7, h3

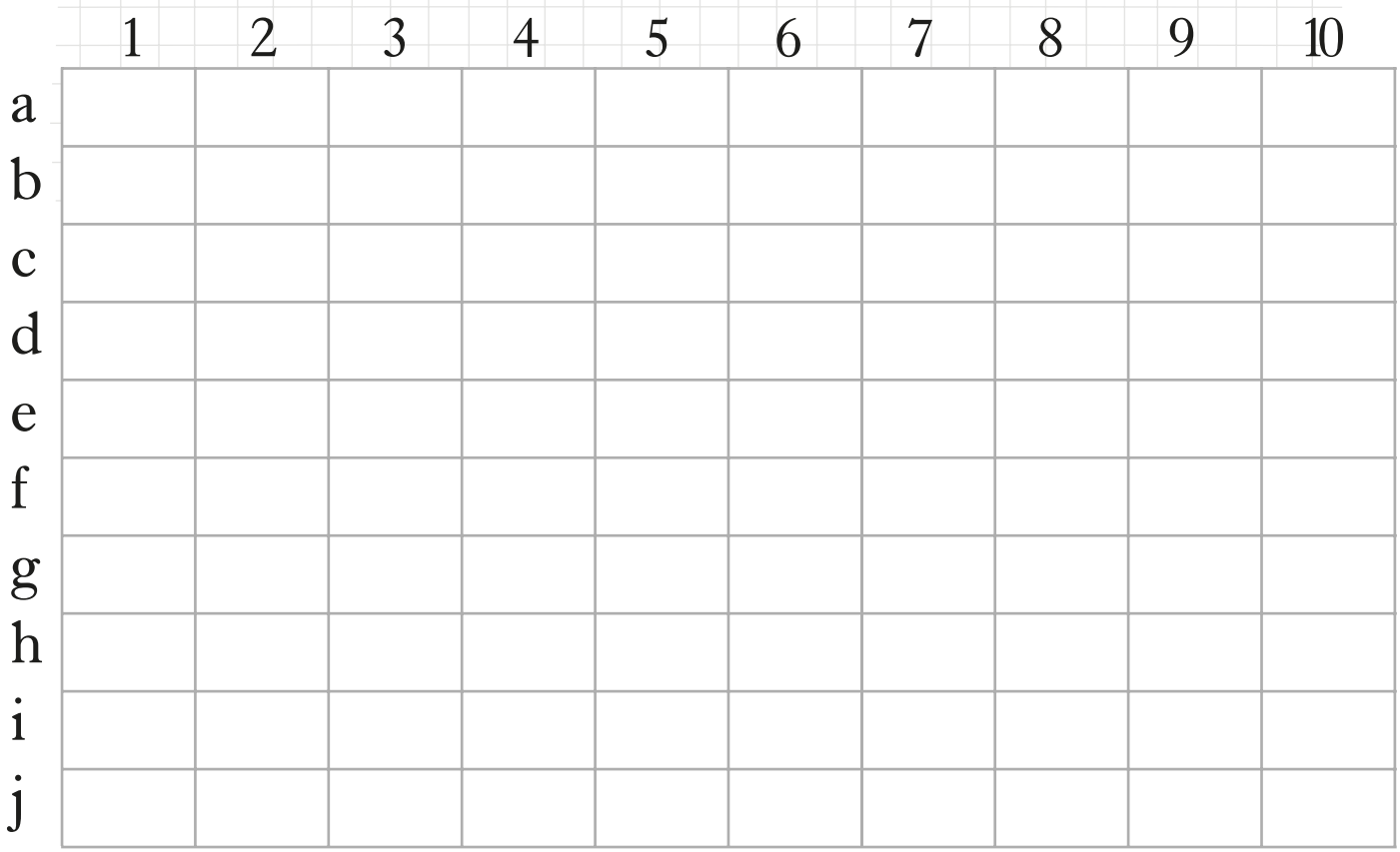

Copyright by Ei System sp. z o.o. 2019

Koncentracja – labirynty

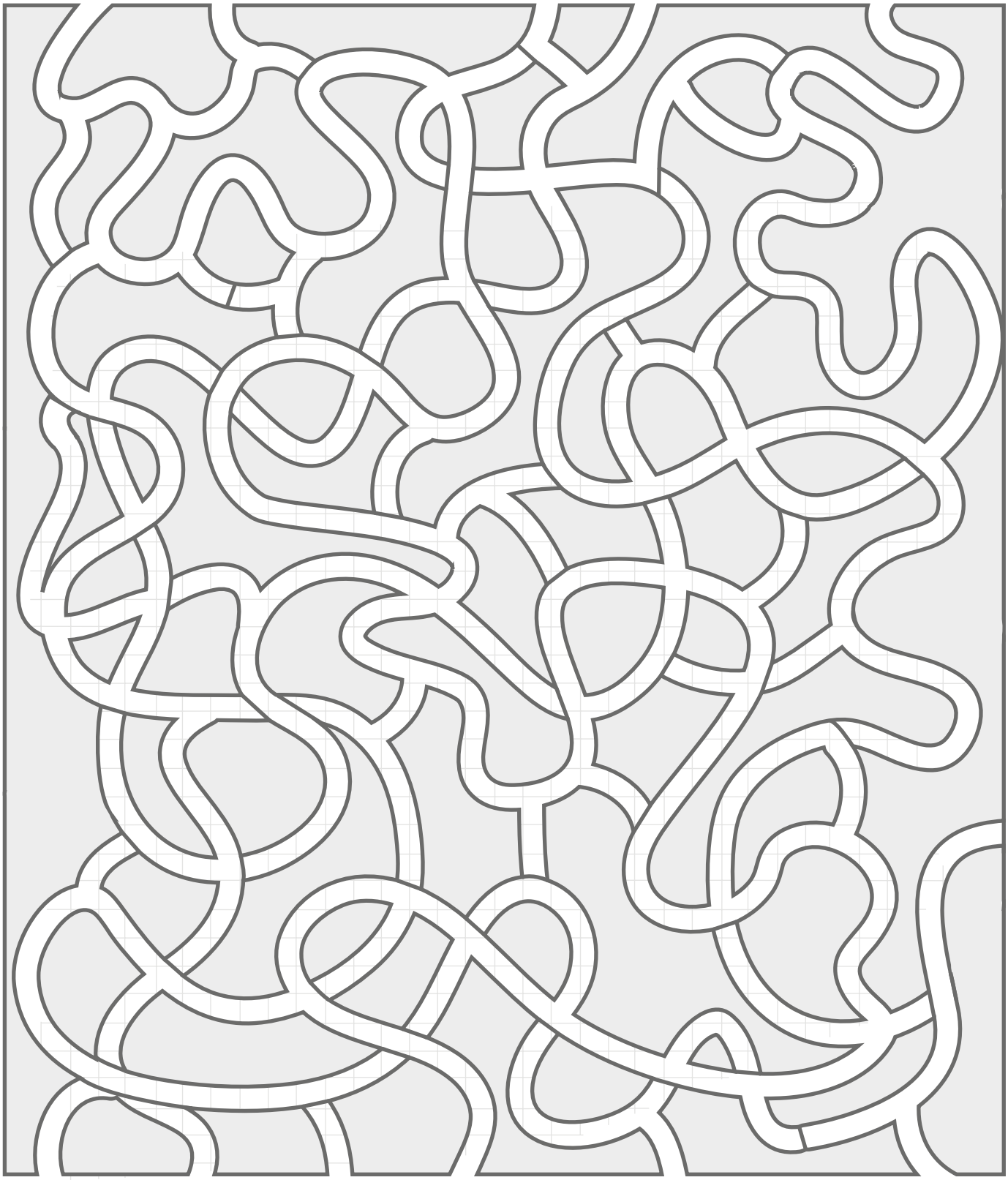

Przejdź labirynt.

? ? ? ? ? ?

Copyright by Ei System sp. z o.o. 2019

Koncentracja – labirynty

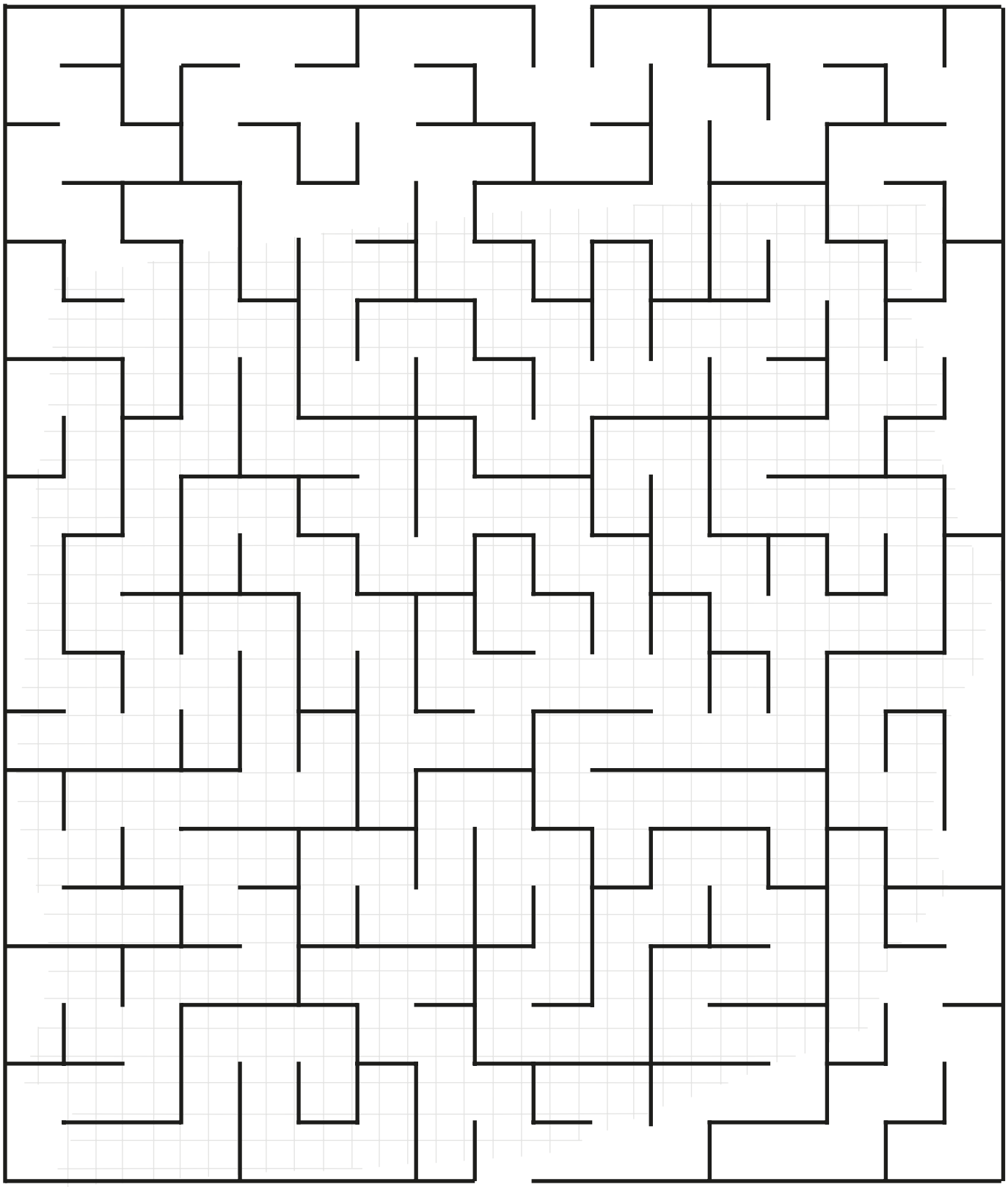

Przejdź labirynt.

Copyright by Ei System sp. z o.o. 2019

Koncentracja – labirynty

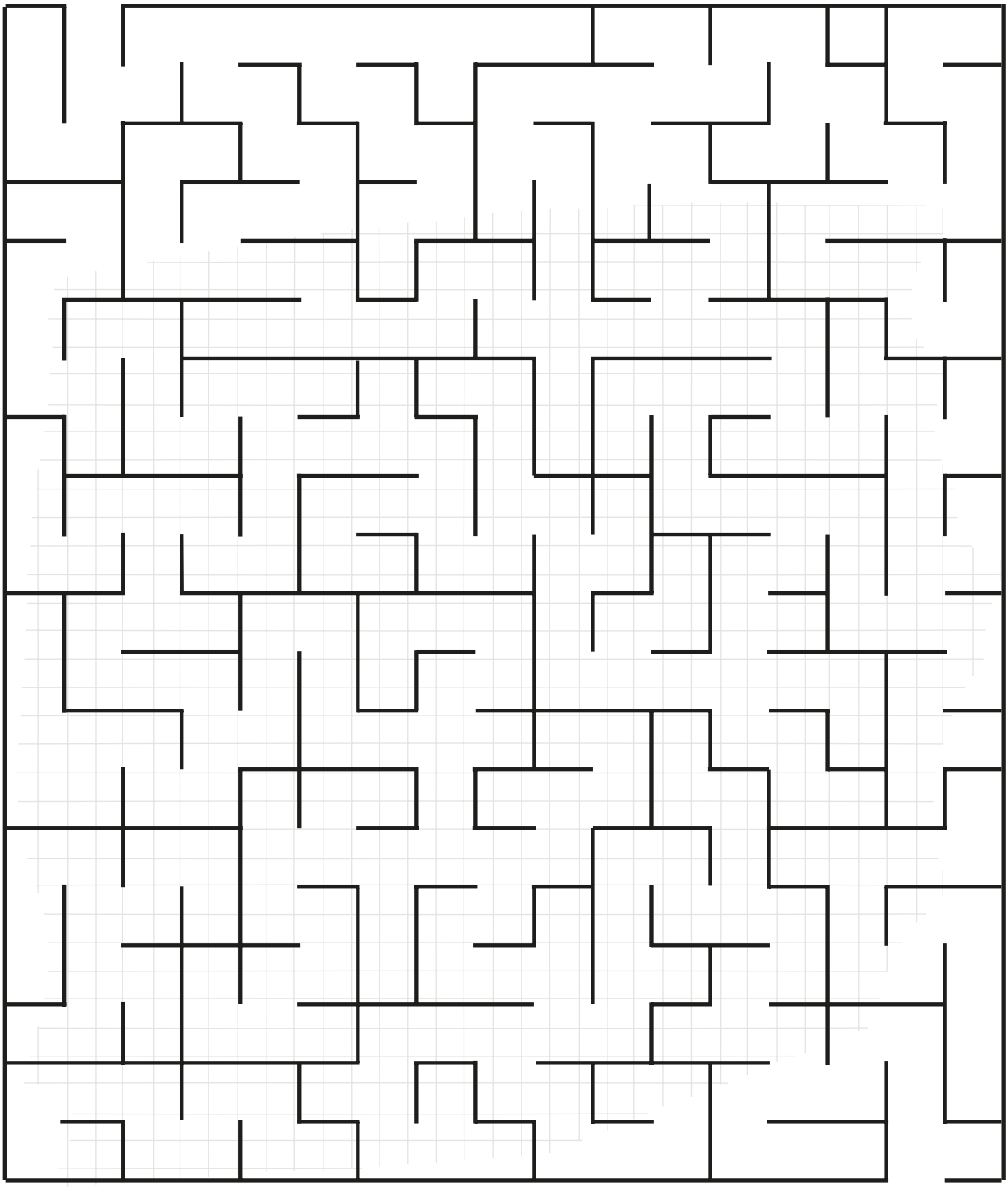

eduterapeutica
EI SYSTEM

Przejdź labirynt.

Copyright by Ei System sp. z o.o. 2019

Koncentracja – labirynty

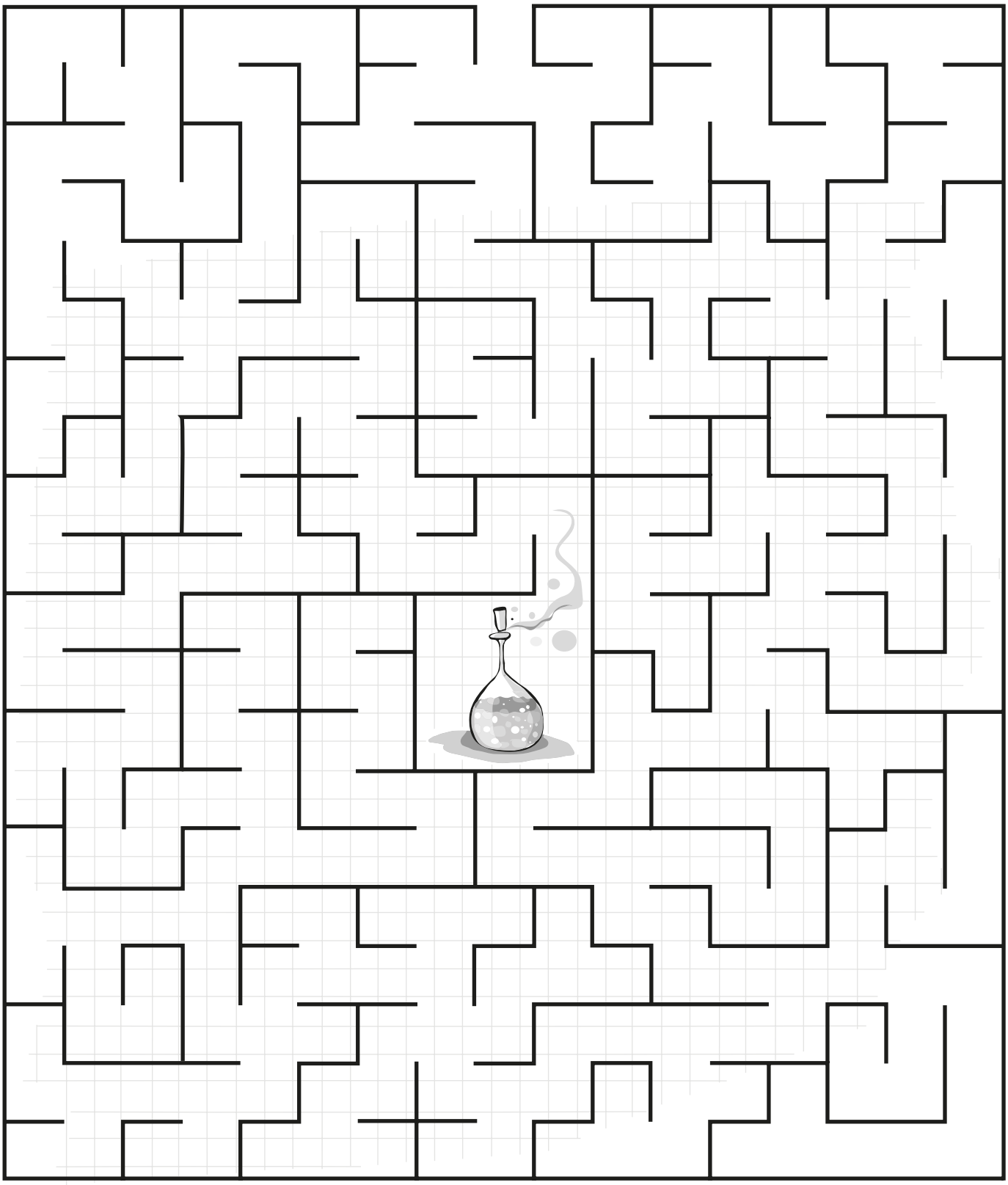

Przejdź labirynt.

Copyright by Ei System sp. z o.o. 2019

Koncentracja – labirynty

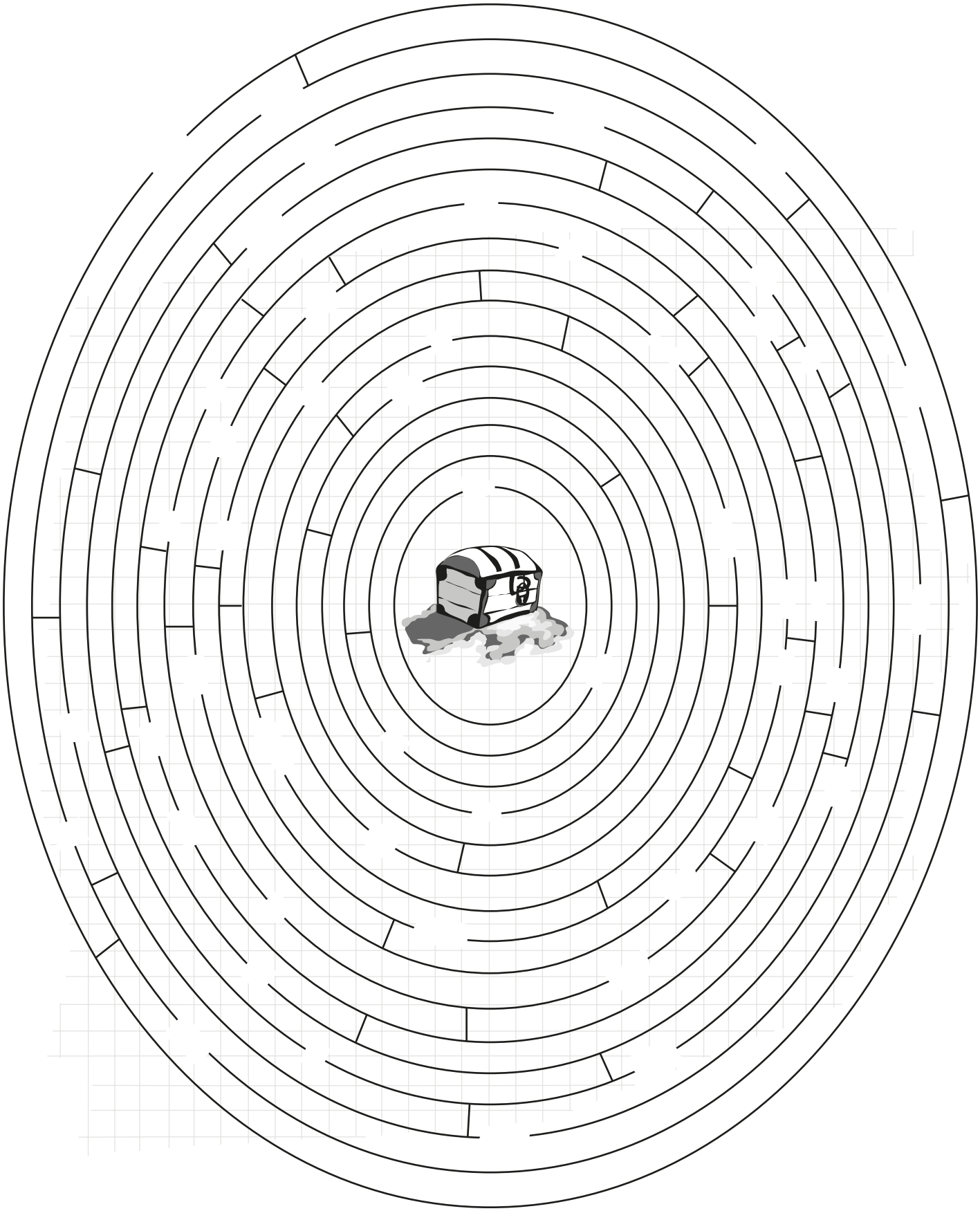

Przejdź labirynt.

Copyright by Ei System sp. z o.o. 2019